Question 4.1:

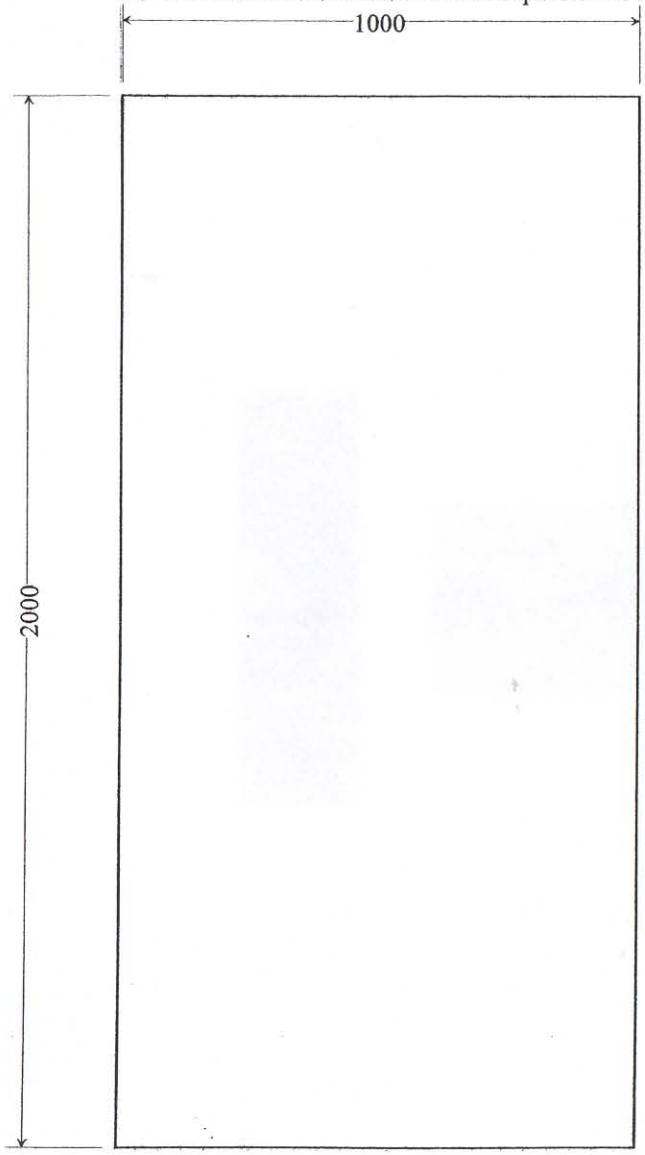

Tracer ci dessous la mise en tôle économique du repère 3.2.
On considère les dimensions du flan capable: 420 x 298

Echelle 1/10

/ 14 pts

Question 4.2: En vue de la réalisation de l'encochage du repère 1.1,
on vous demande de réaliser la mise en position et le maintien en position isostatique.
La pièce sera réalisée par retournement.

/ 7 pts

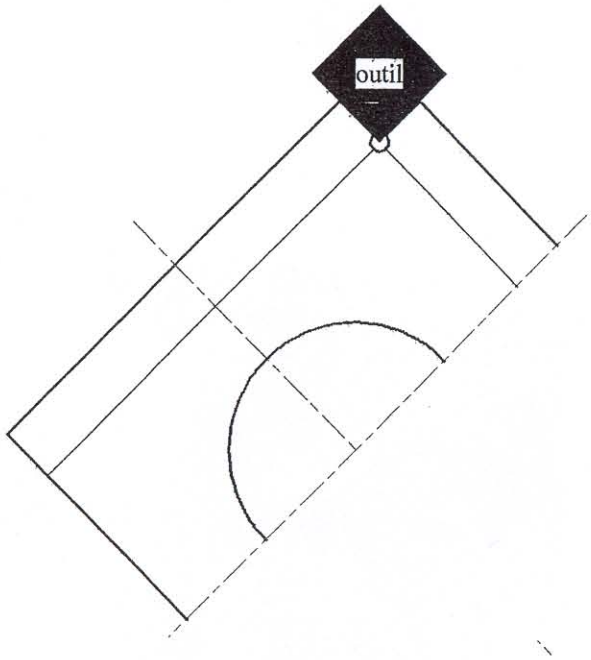

Représentation des appuis

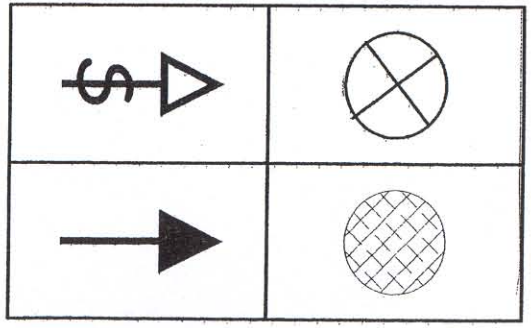

CAP Constructeurs d'Ensembles Chaudronnés	Code
EP1 Communication technique, prép. travail téchnologie	DR 5 / 7